# Pracovní list

**Předmět: matematika**
**Ročník: šestý**
**Opakování vzdělávacího celku: Osově souměrné útvary**

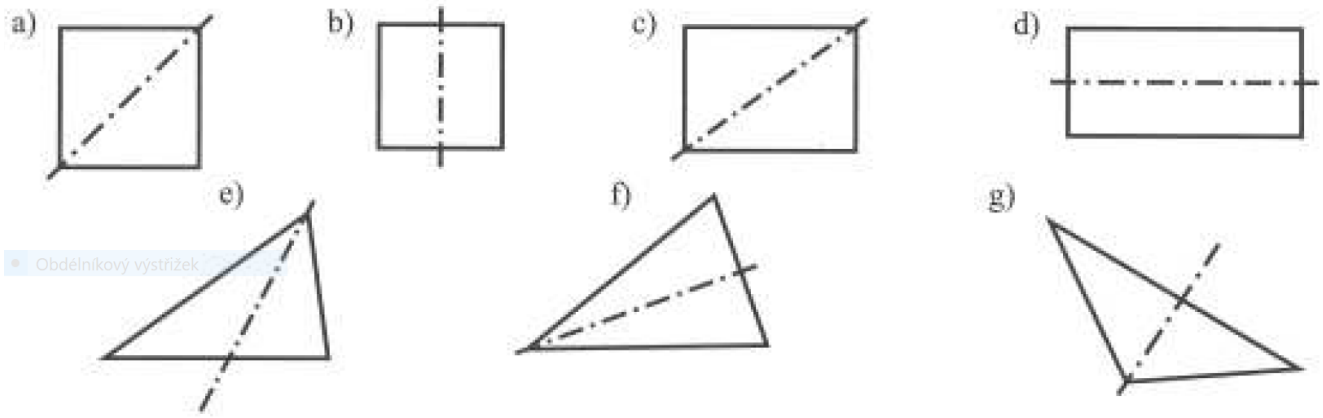

Urči, zda vyznačená přímka je osou souměrnosti daného útvaru.

Sestroj obrazy daných útvarů v osové souměrnosti podle osy *o*.

a)

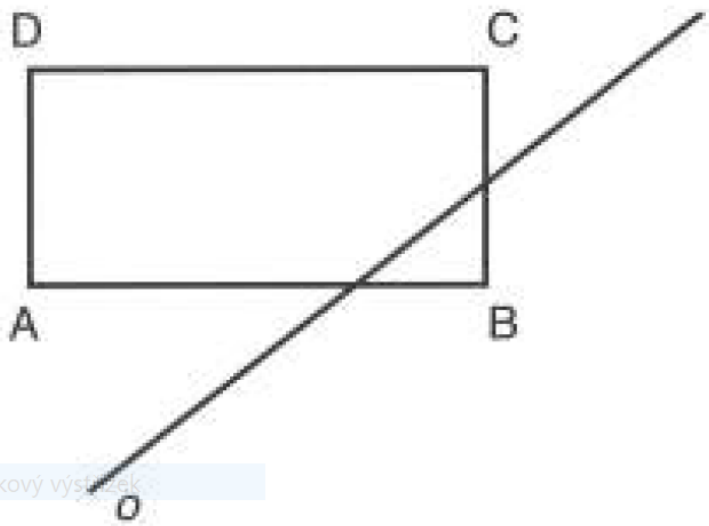

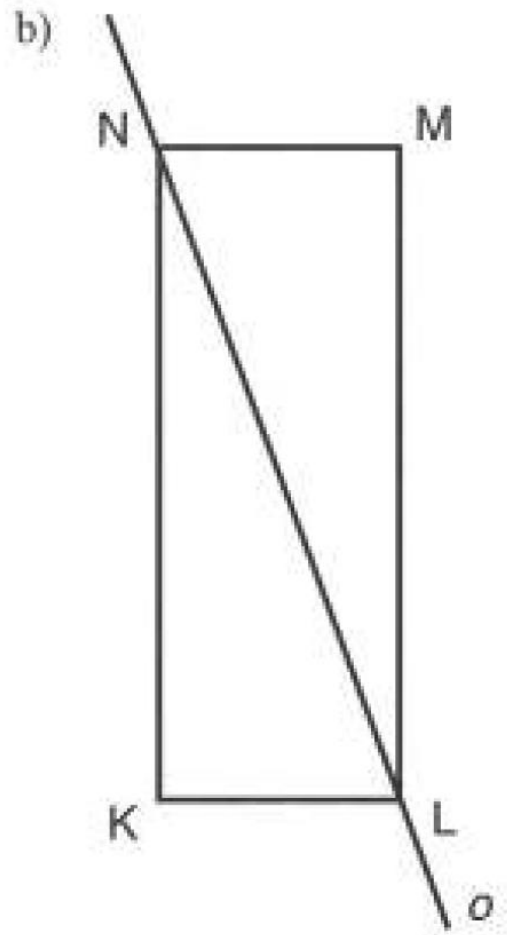

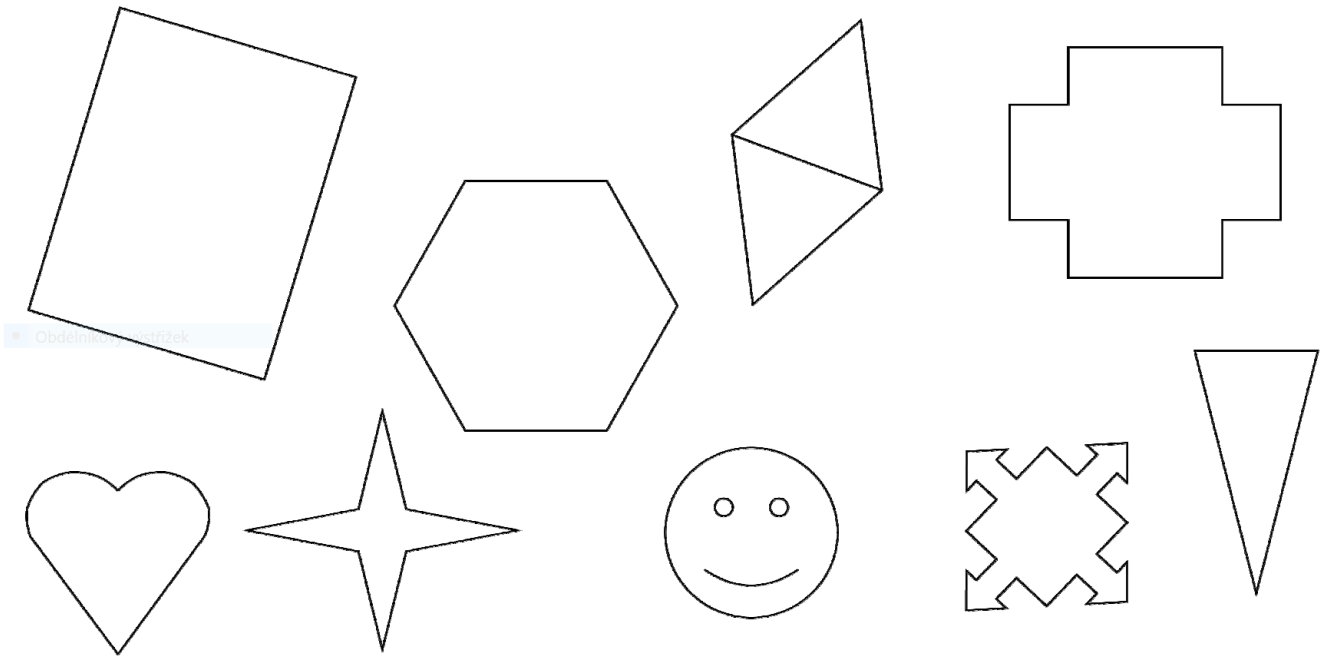

Urči, které z následujících geometrických útvarů jsou osově souměrné, najdi jejich osu(y) souměrnosti.

**Další materiály k tématu najdete v učebnici str.: matematika I. díl, str. 88-93**
**Vypracovala: Zuzana Složilová**